МАТЕМАТИКА

РАЗВИВАШКИ – ОТГАДАШКИ

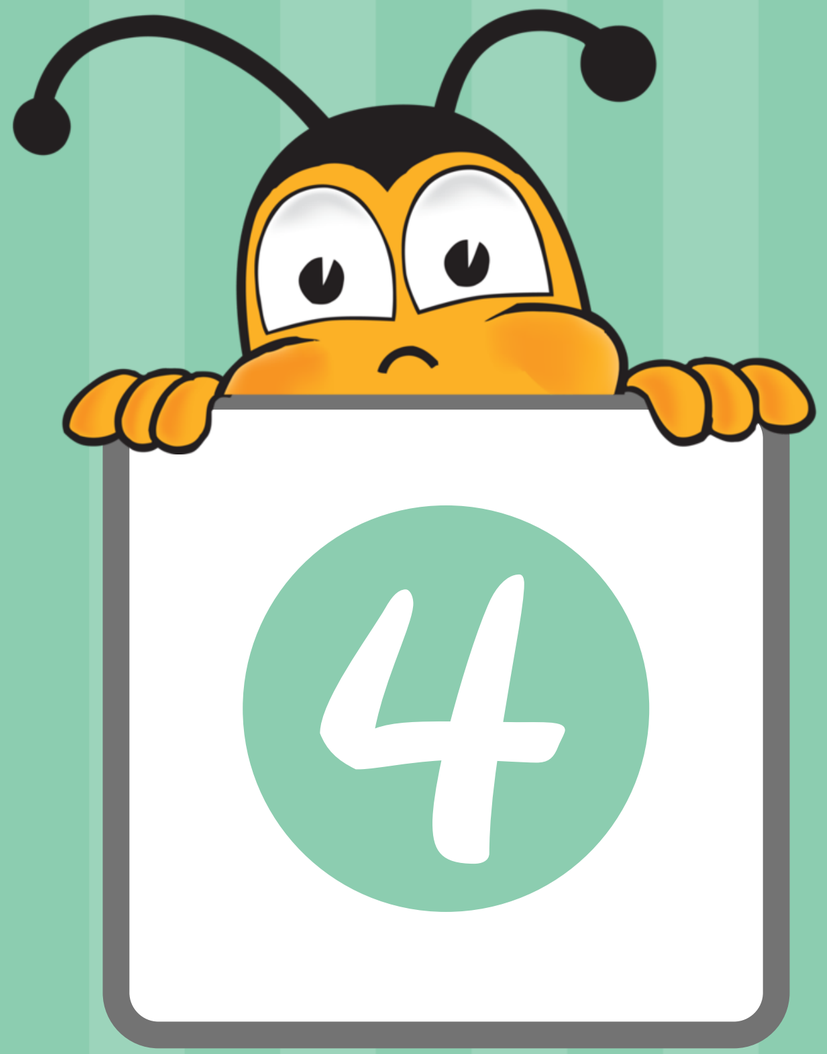

Развивающие задания для детей 3 – 4 лет

Это цифра один. Каких предметов на картинке по одному?

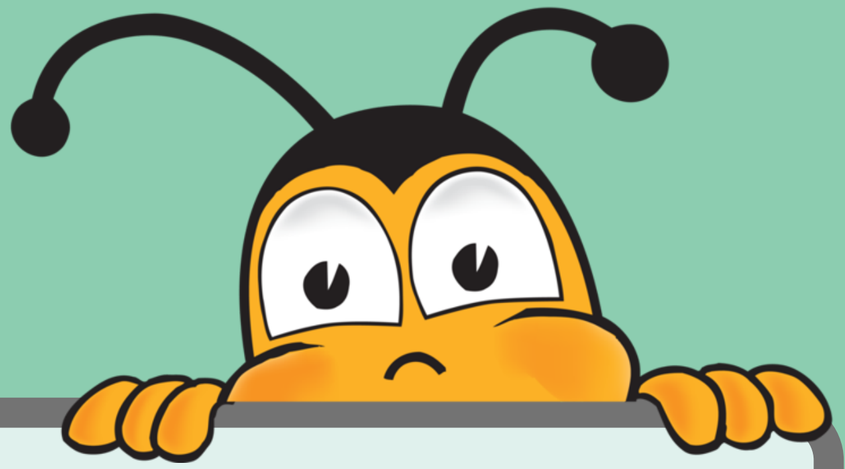

1

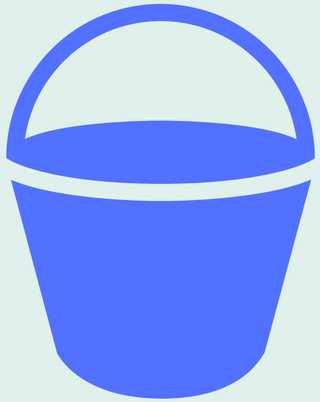

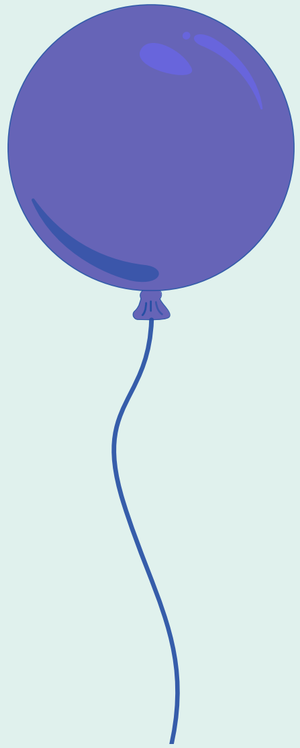

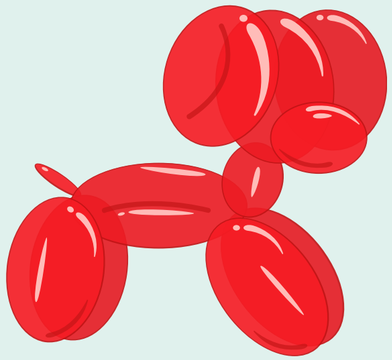

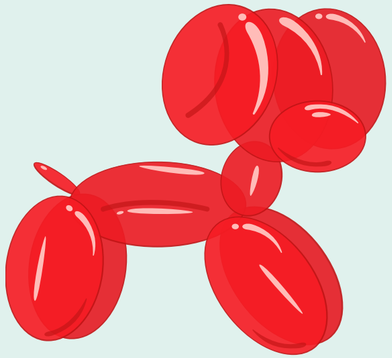

Это цифра два. Каких предметов на картинке по два?

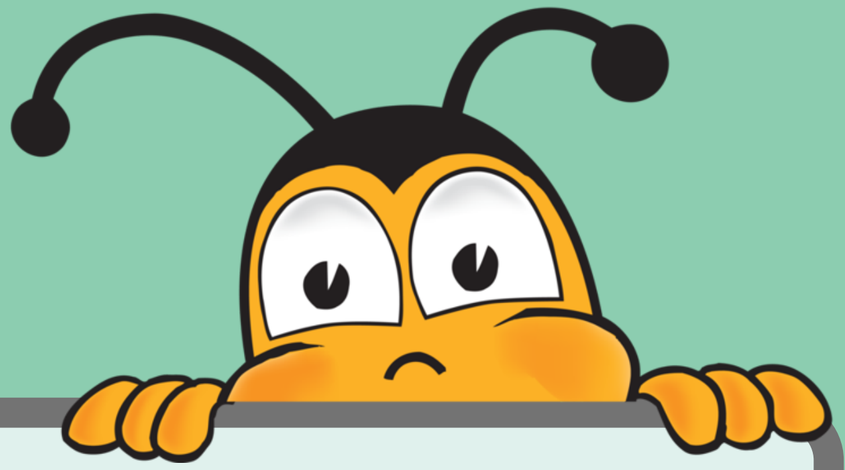

2

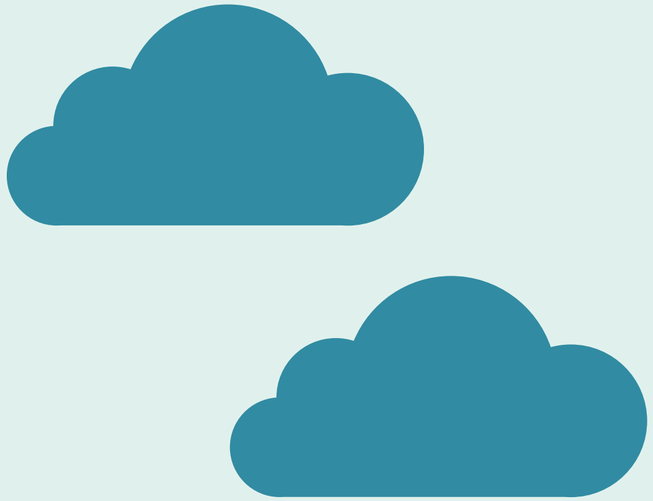

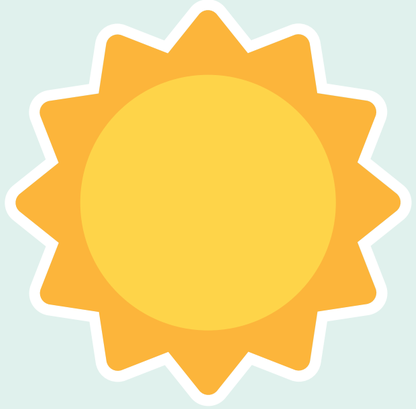

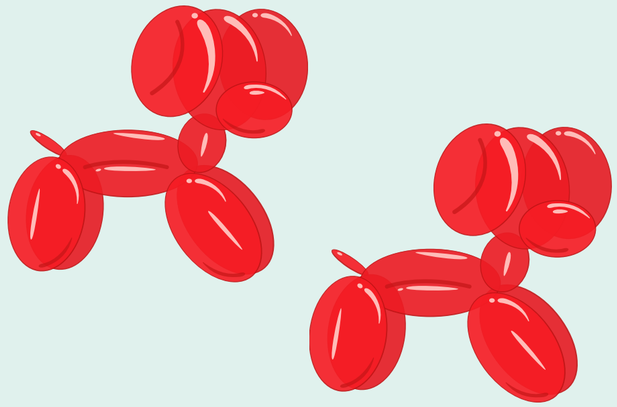

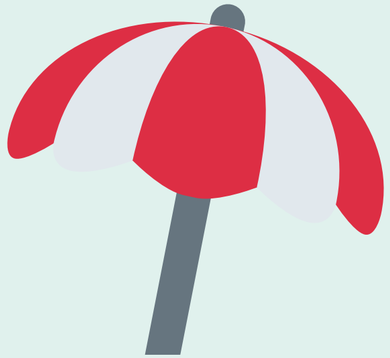

Это цифра три. Каких предметов на картинке по три?

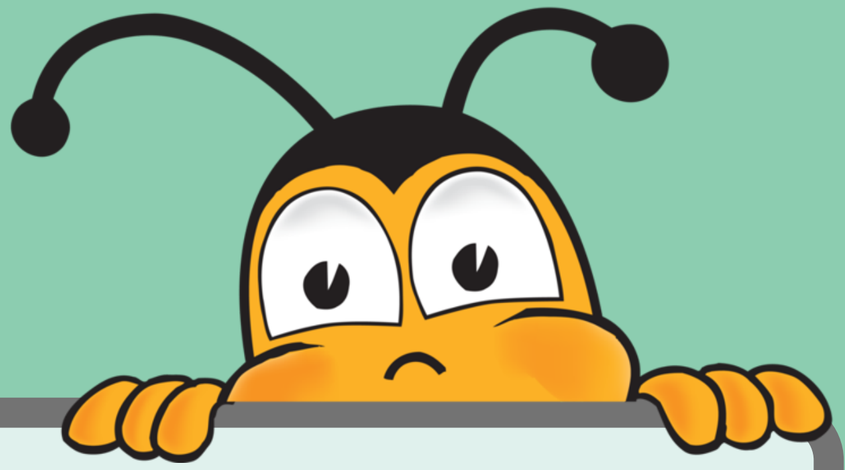

3

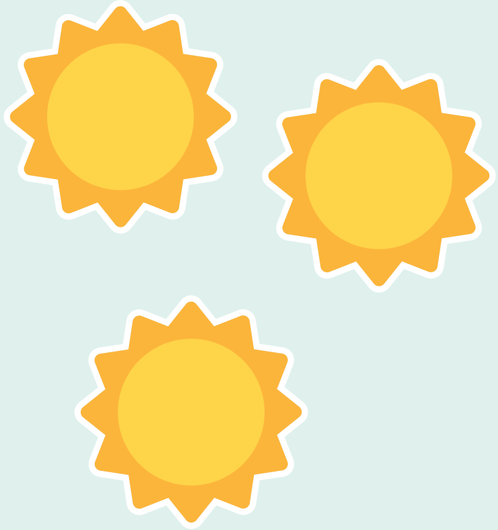

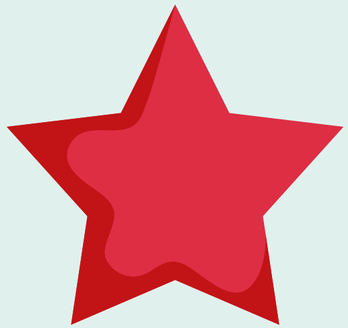

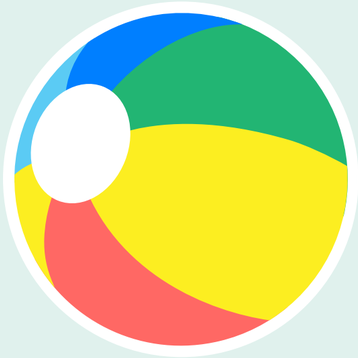

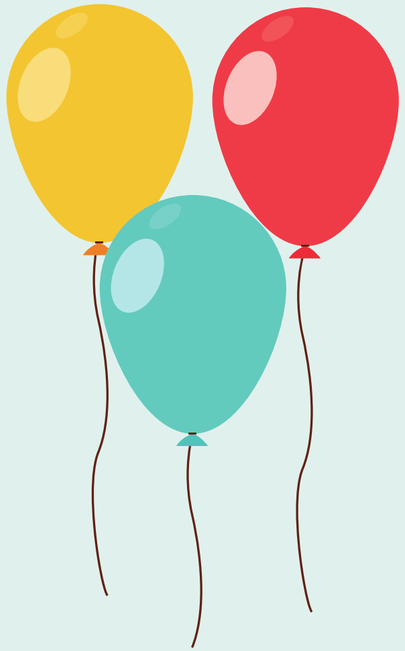

Это цифра четыре. Каких предметов на картинке по четыре?

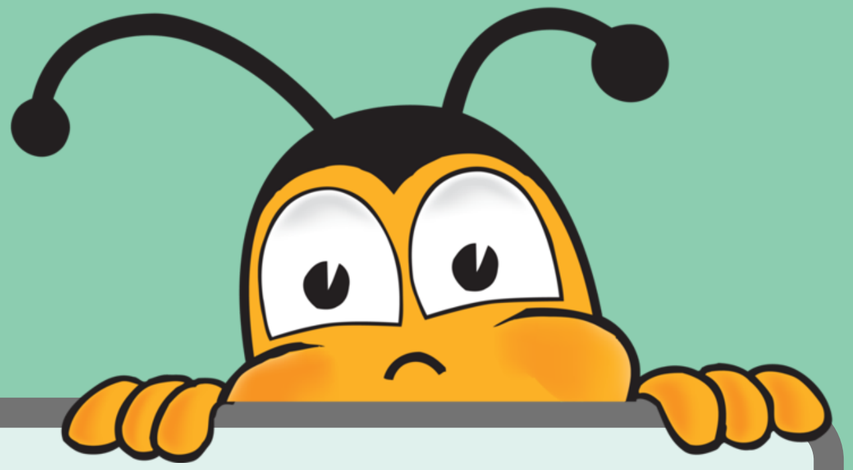

4

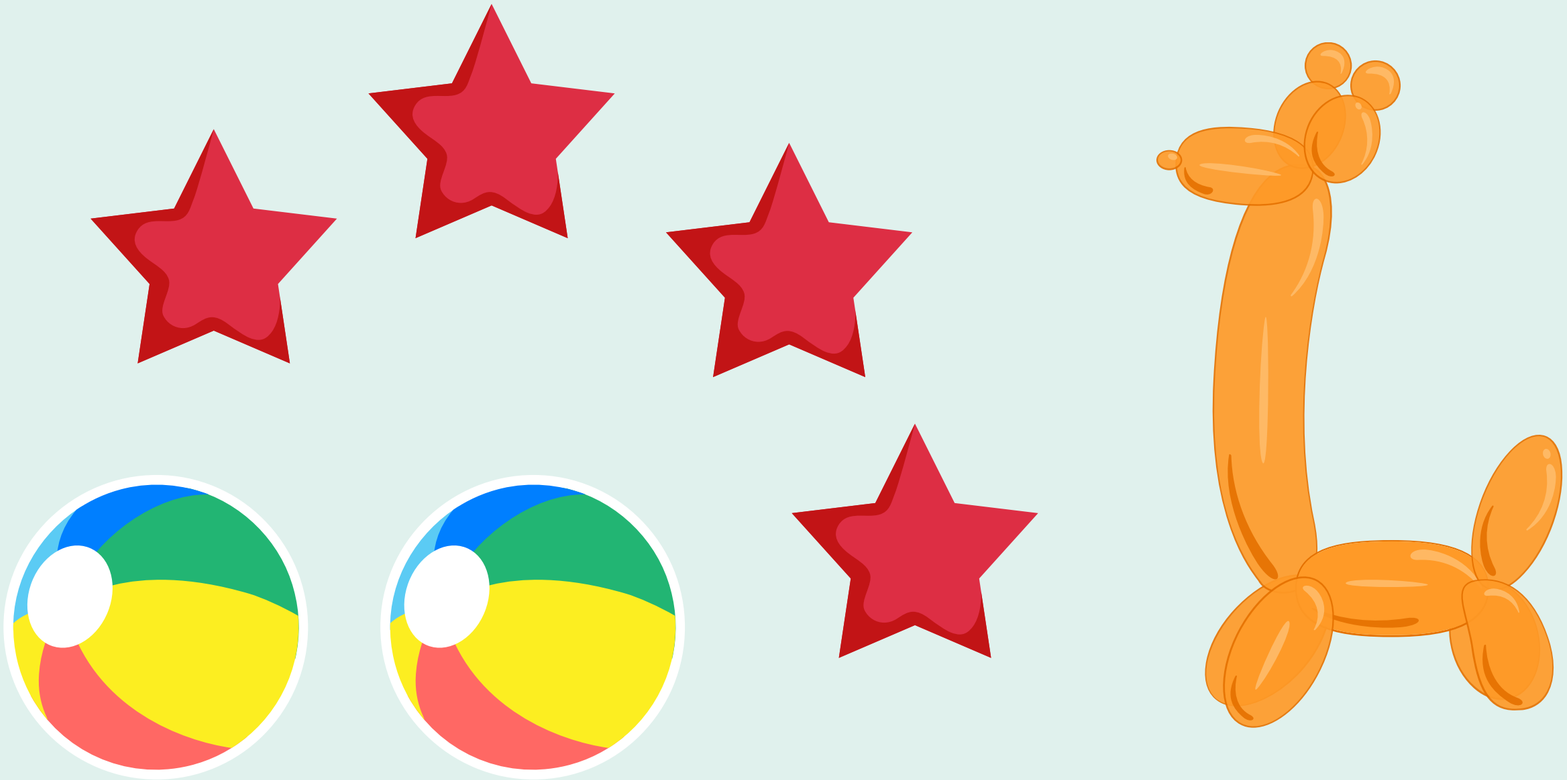

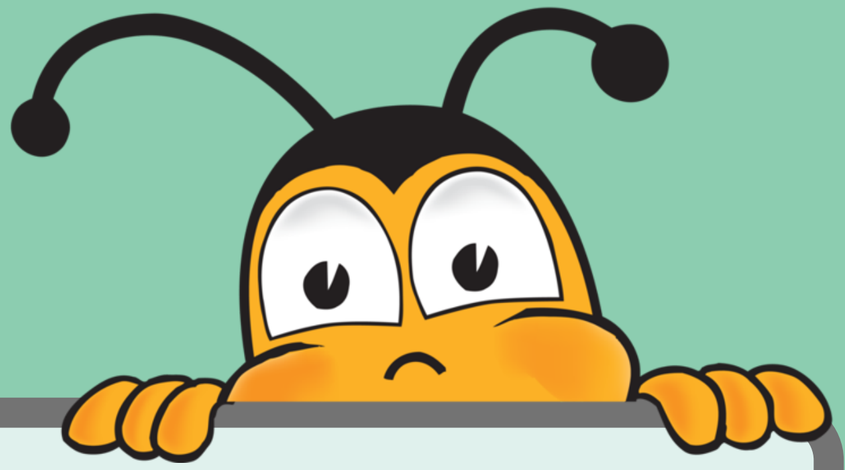

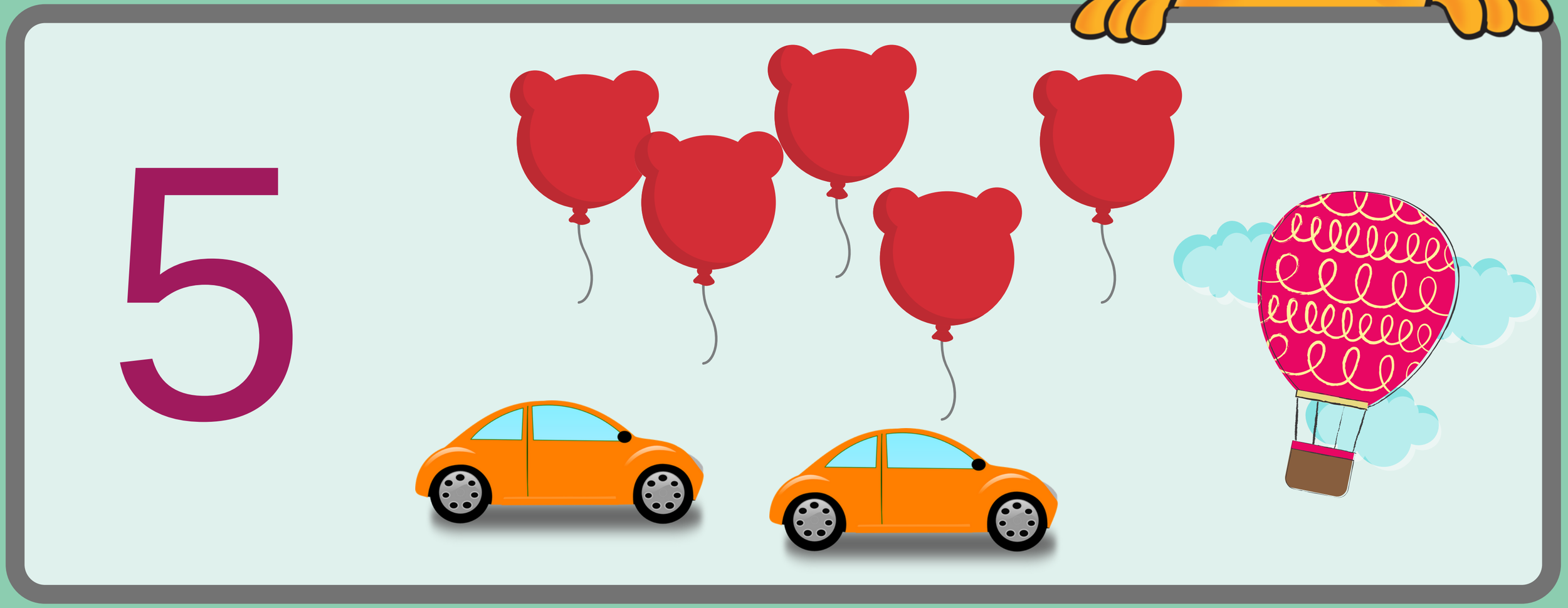

Это цифра пять. Каких предметов на картинке по пять?

Сосчитай предметы.

Подбери подходящие цифры.

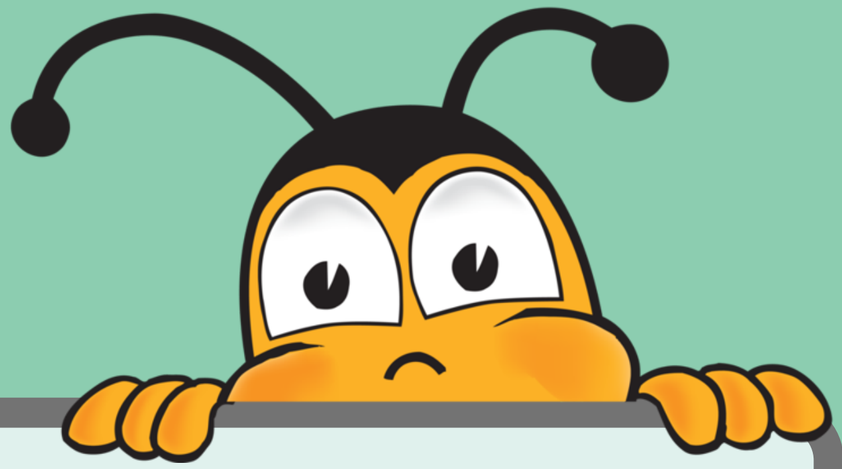

1 2 3 4 5

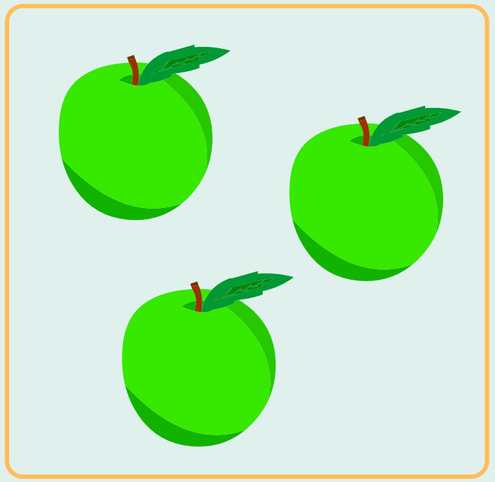

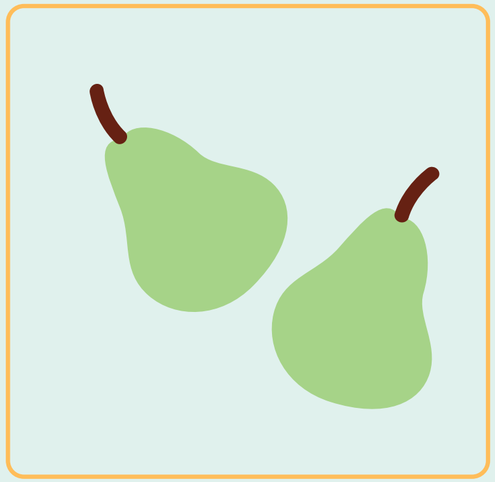

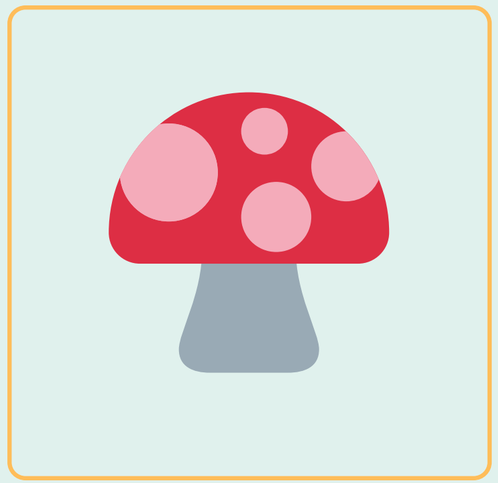

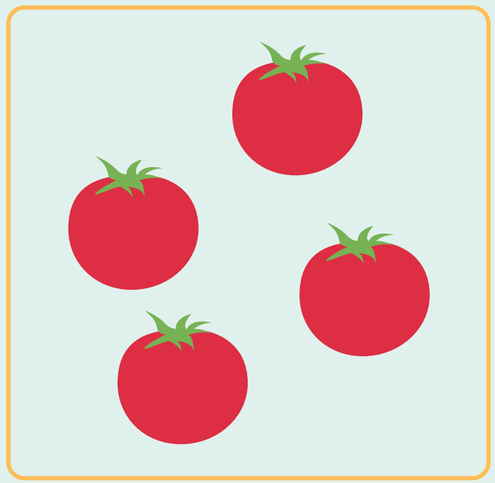

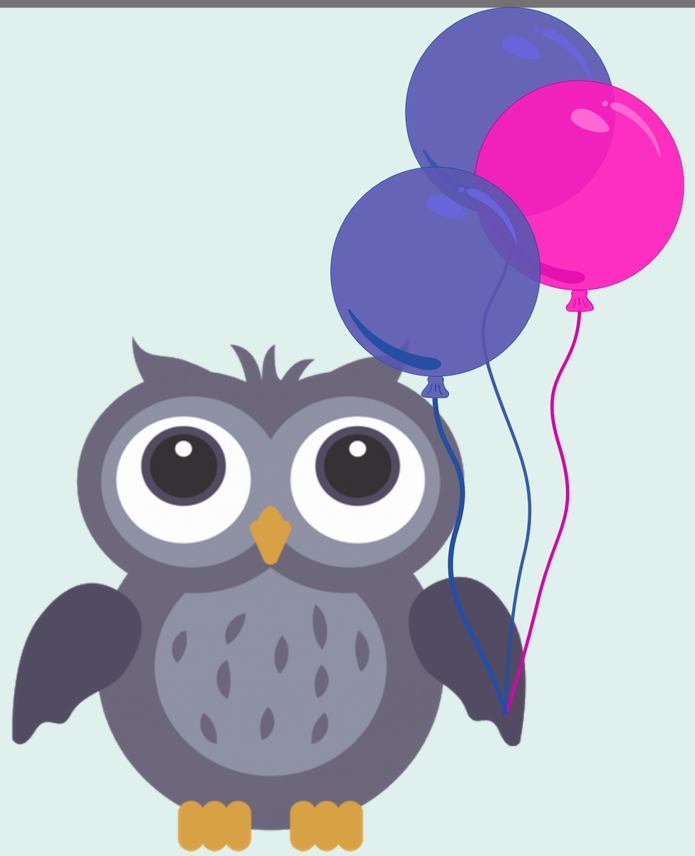

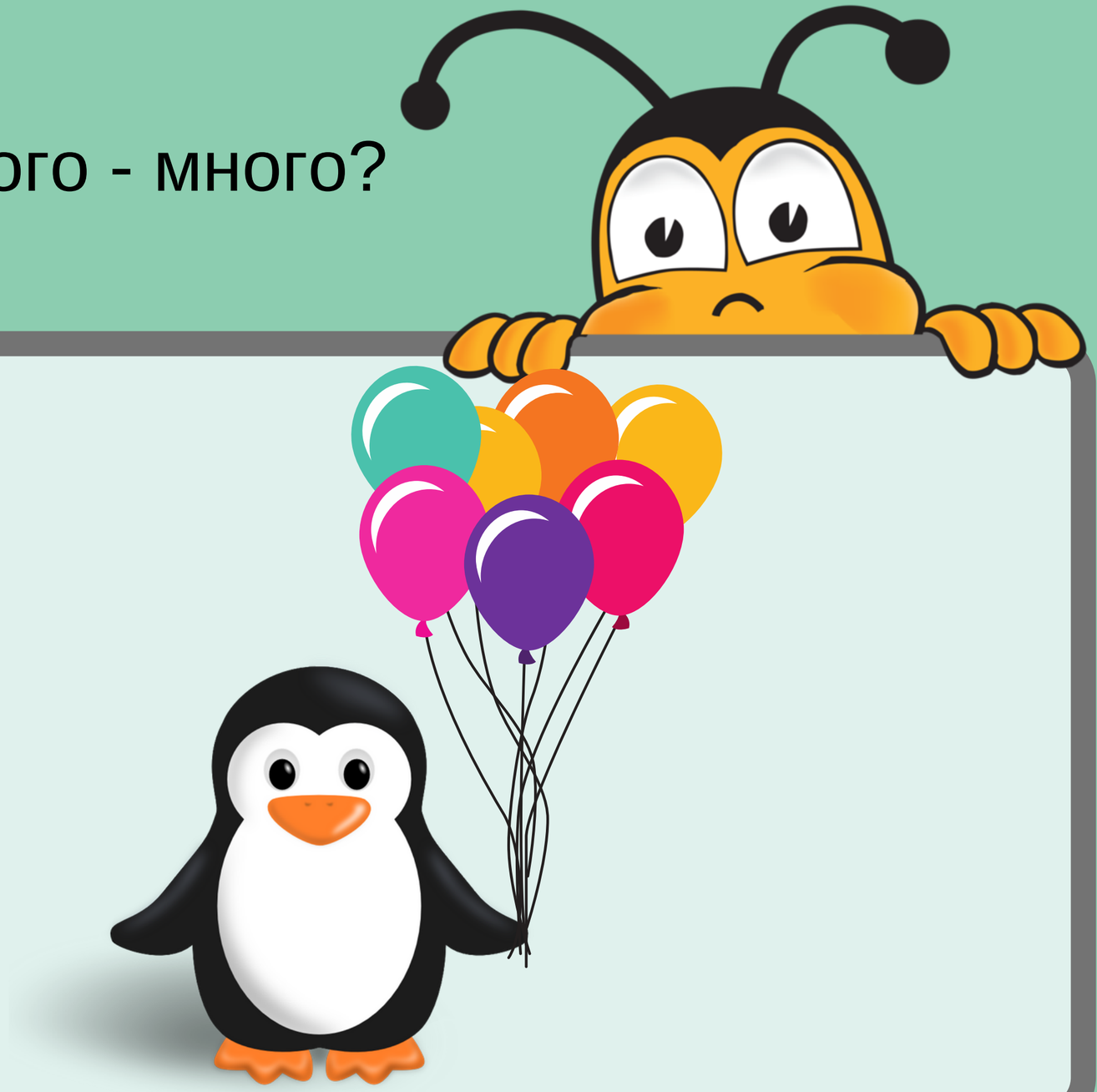

У кого мало шариков, а у кого - много?

В какой тарелке мало яблок,
а в какой - много?

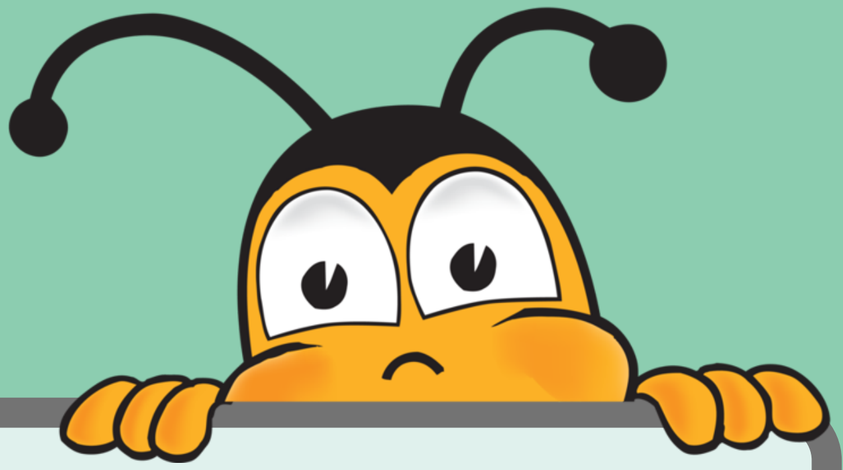

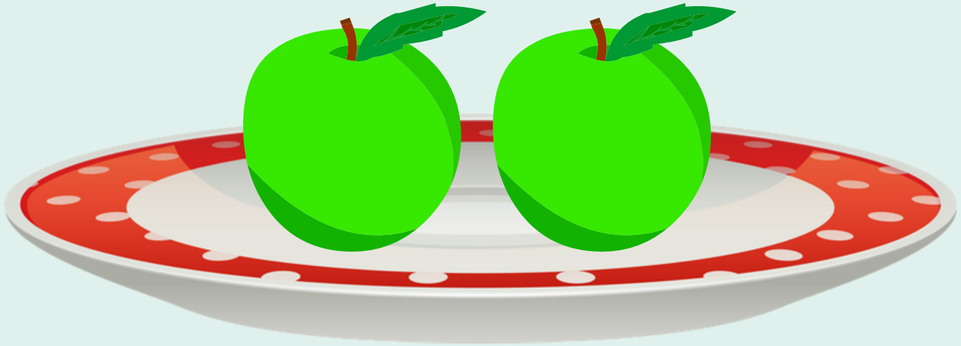

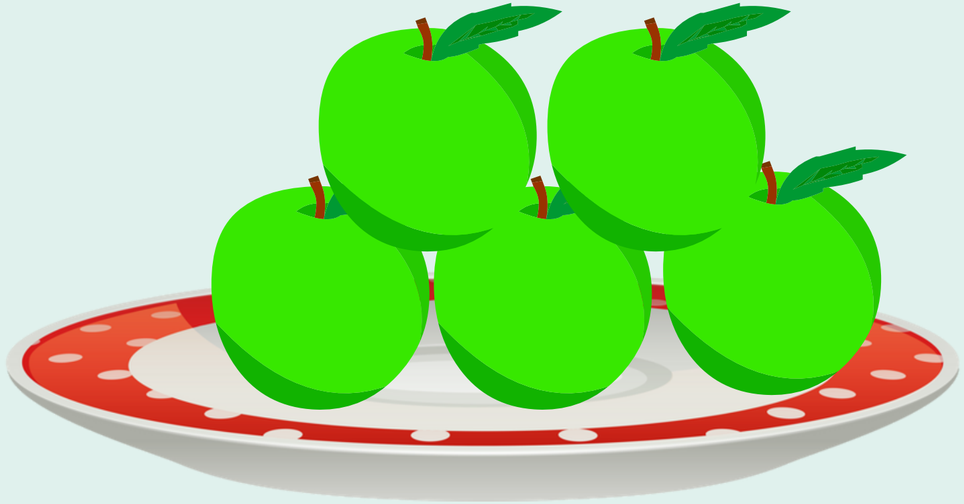

Помоги пчёлке сосчитать до пяти и соединить цифры по порядку.

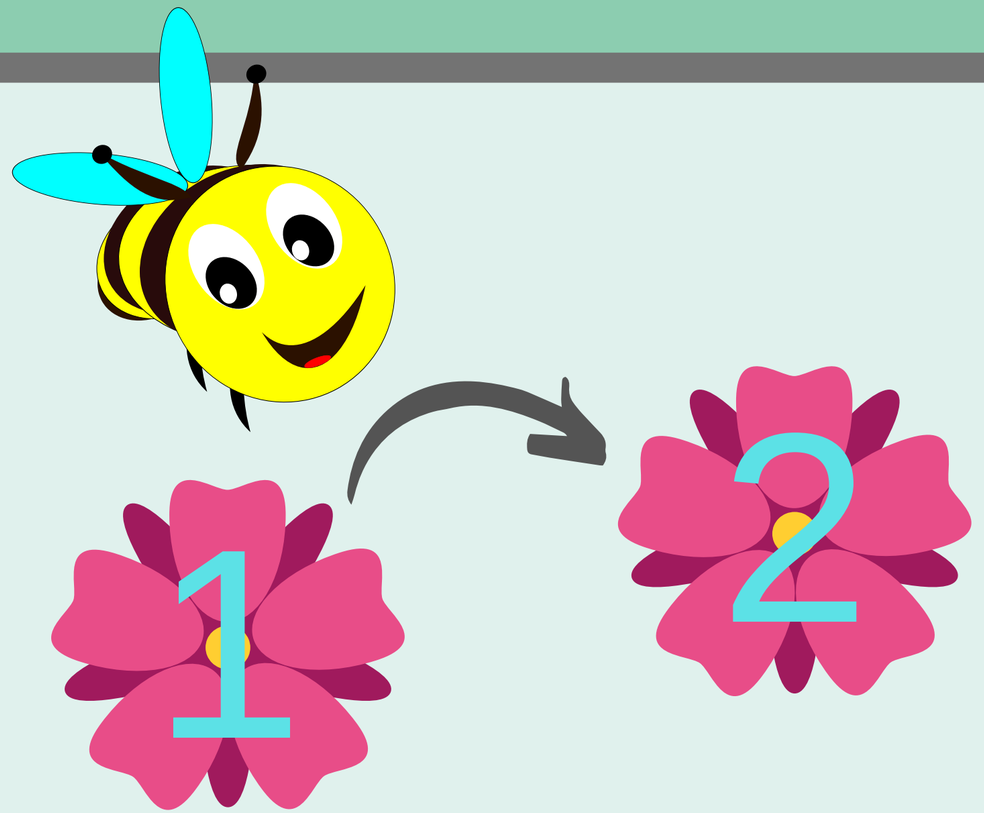

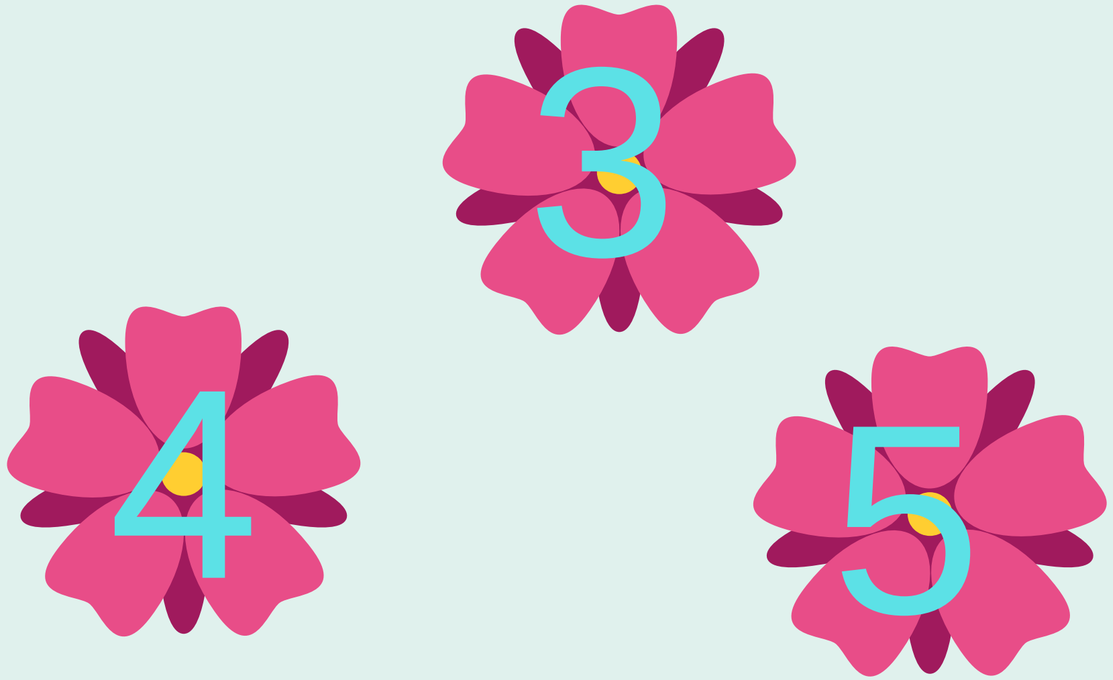

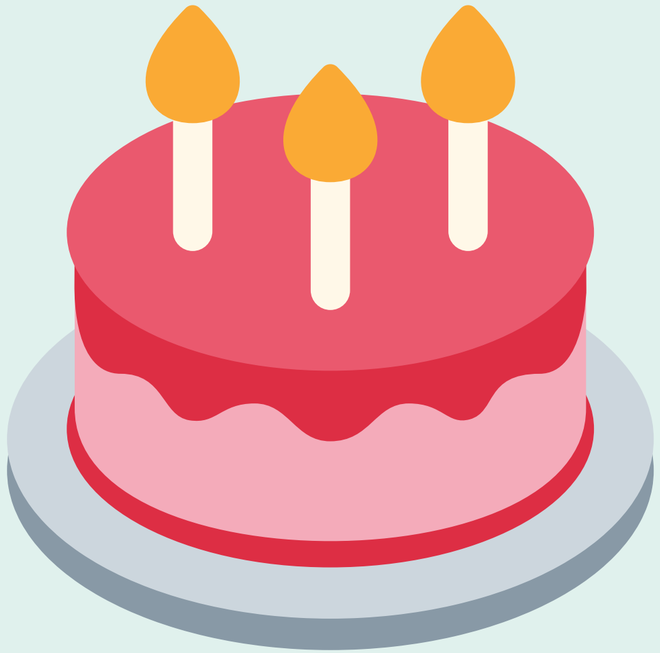

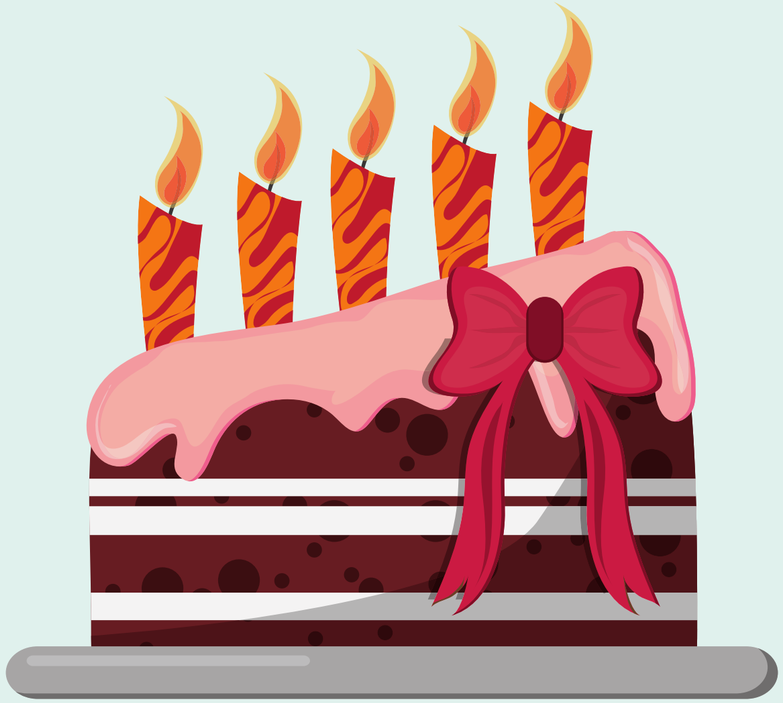

Сколько всего свечек на торте?

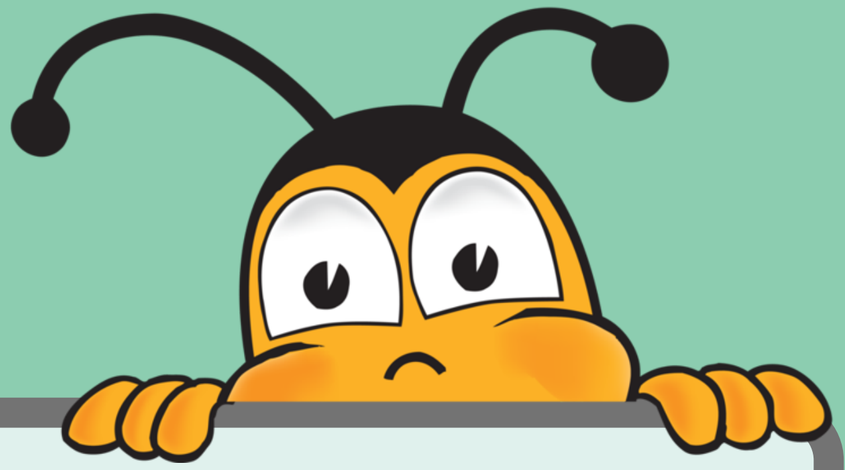

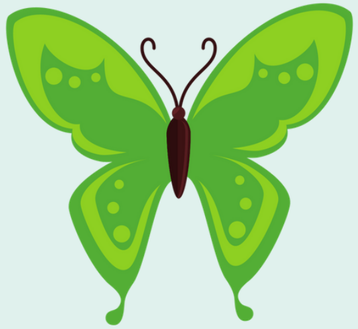

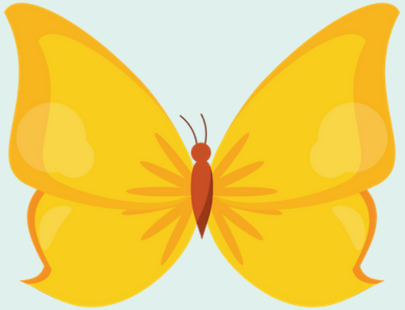

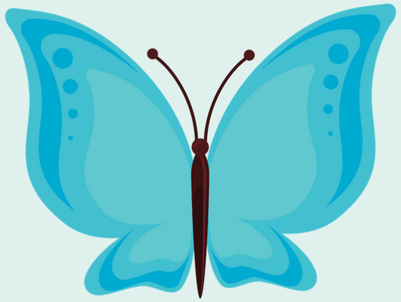

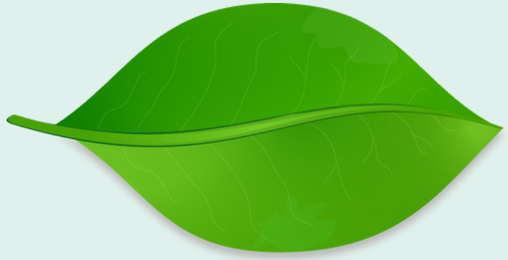

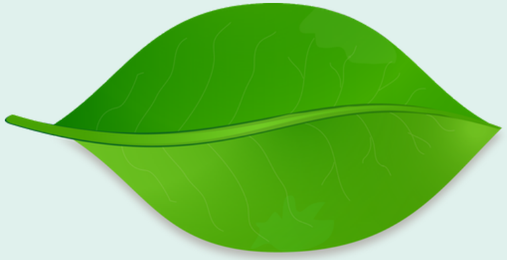

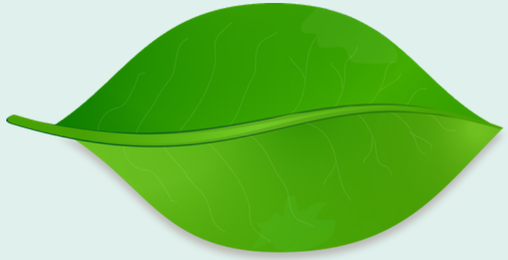

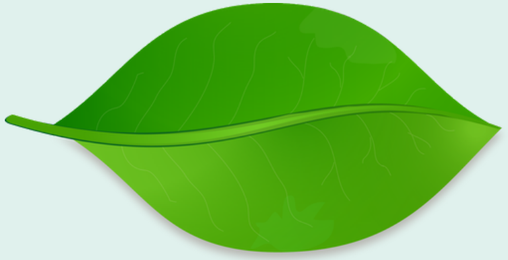

Сколько всего бабочек? А сколько листочков?
Сколько бабочек нужно добавить, чтобы бабочек и листочков стало поровну?

Сколько всего котят? А сколько щенят?

Кого больше, а кого меньше?

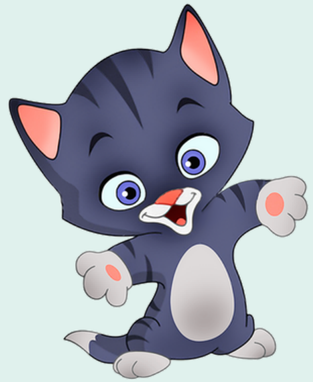

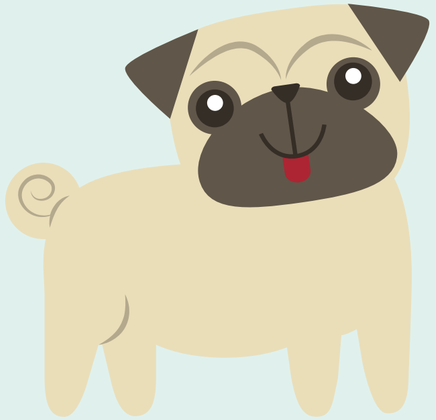

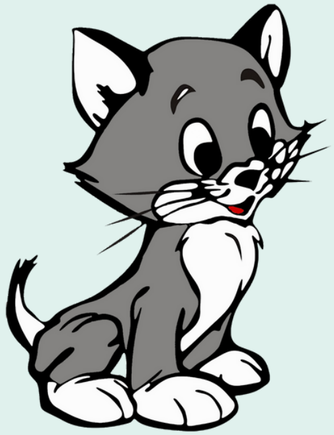

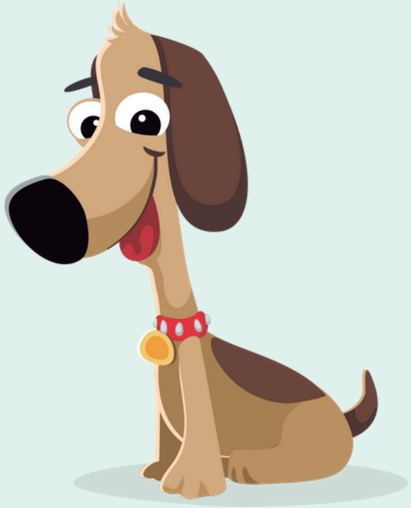

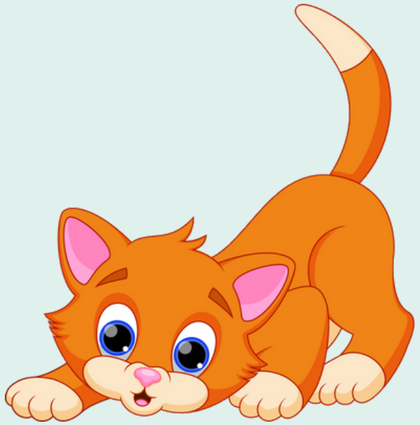

Это круг. Покажи на картинке все предметы, которые имеют круглую форму.

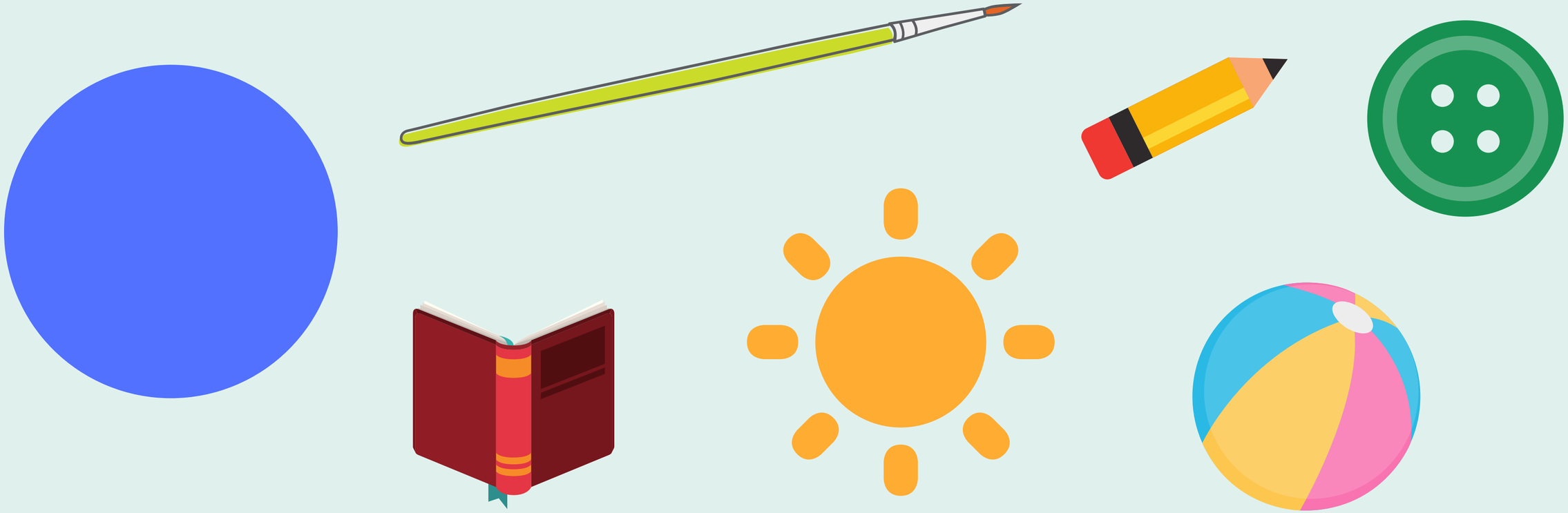

Это треугольник. Покажи на картинке все предметы, которые имеют треугольную форму.

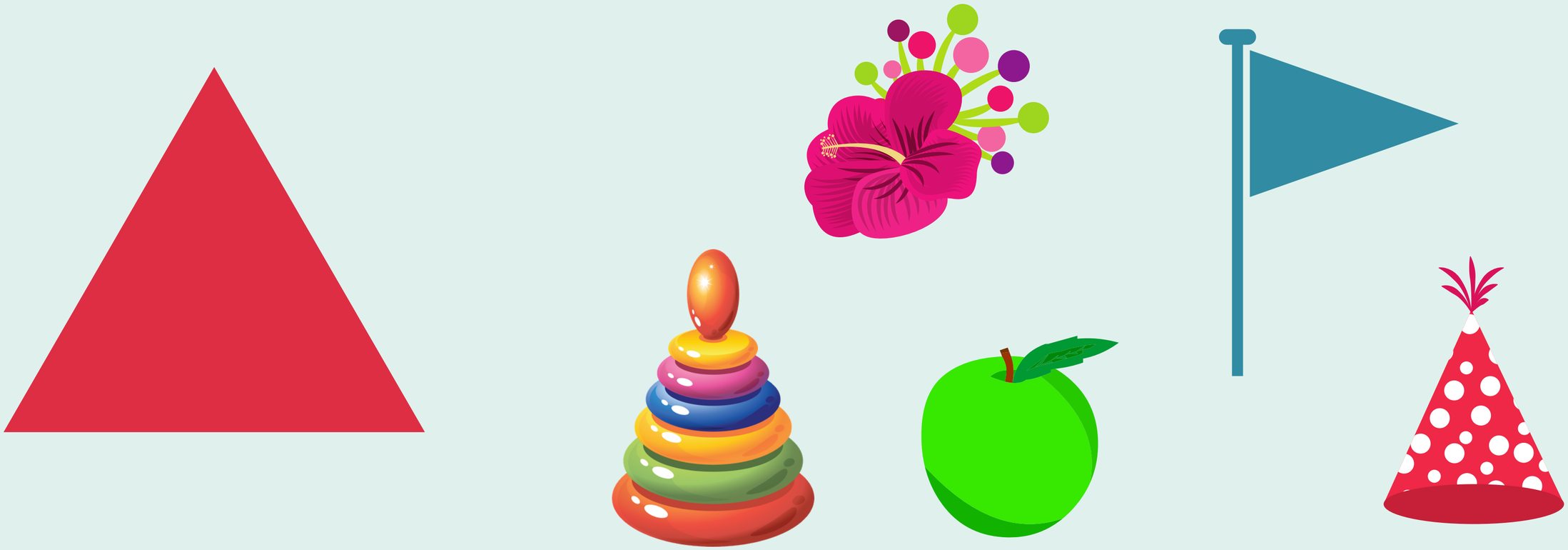

Это квадрат. Покажи на картинке все предметы, которые имеют квадратную форму.

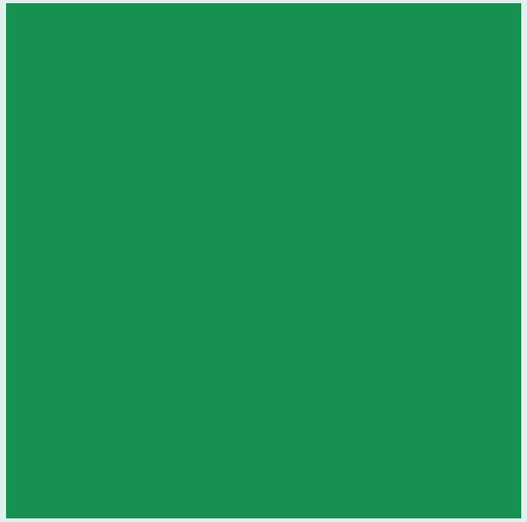

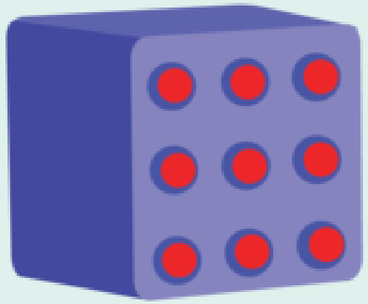

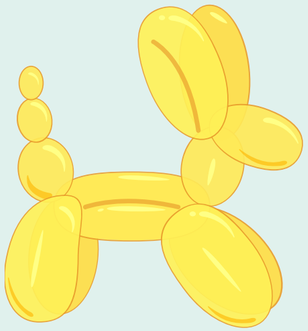

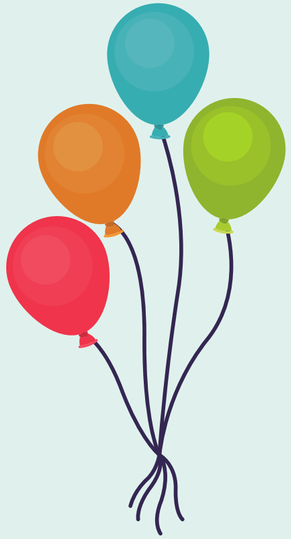

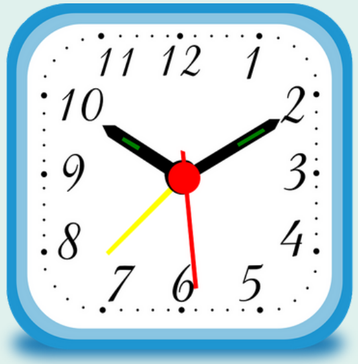

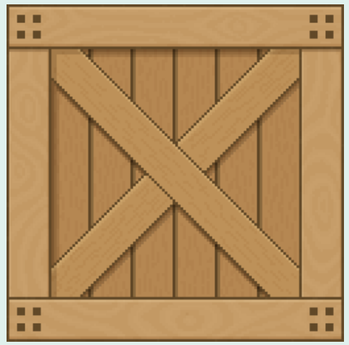

Покажи на картинке круг, квадрат и треугольник.

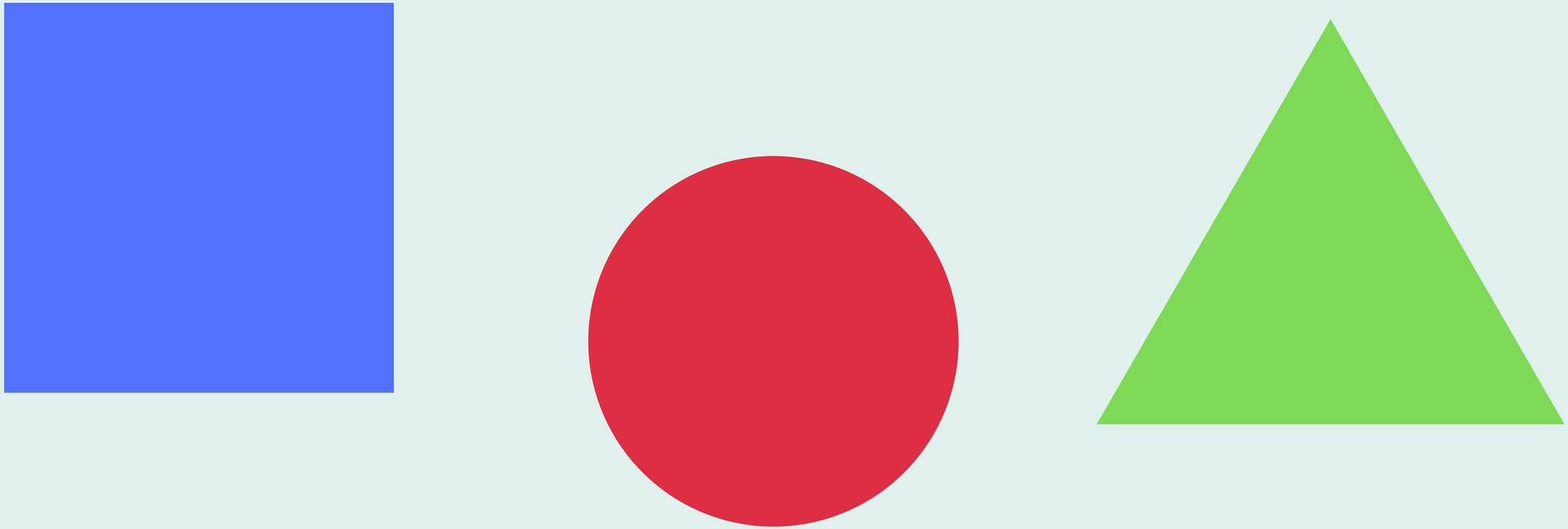

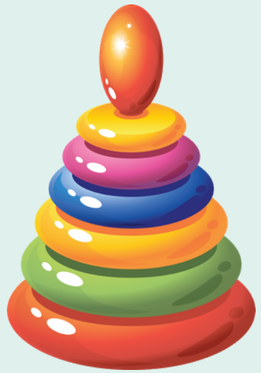

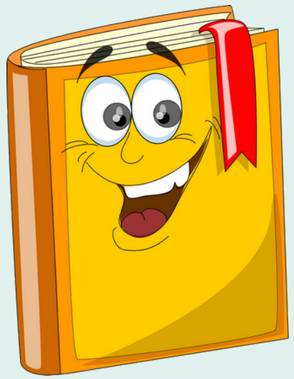

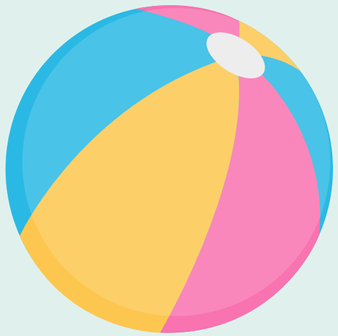

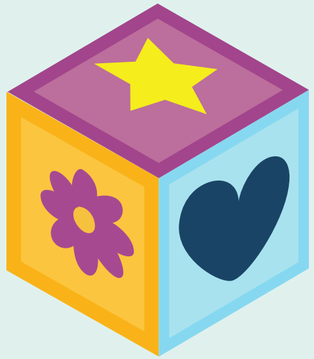

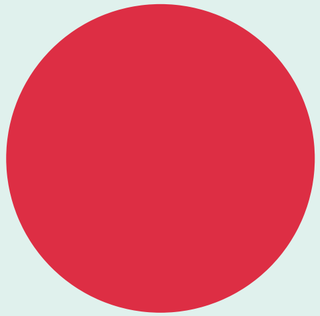

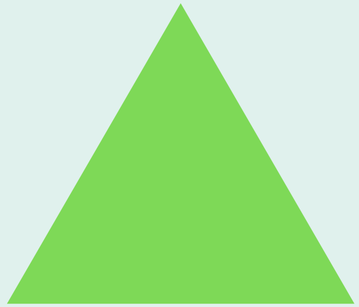

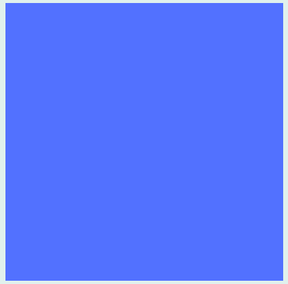

На какие геометрические фигуры похожи эти предметы?

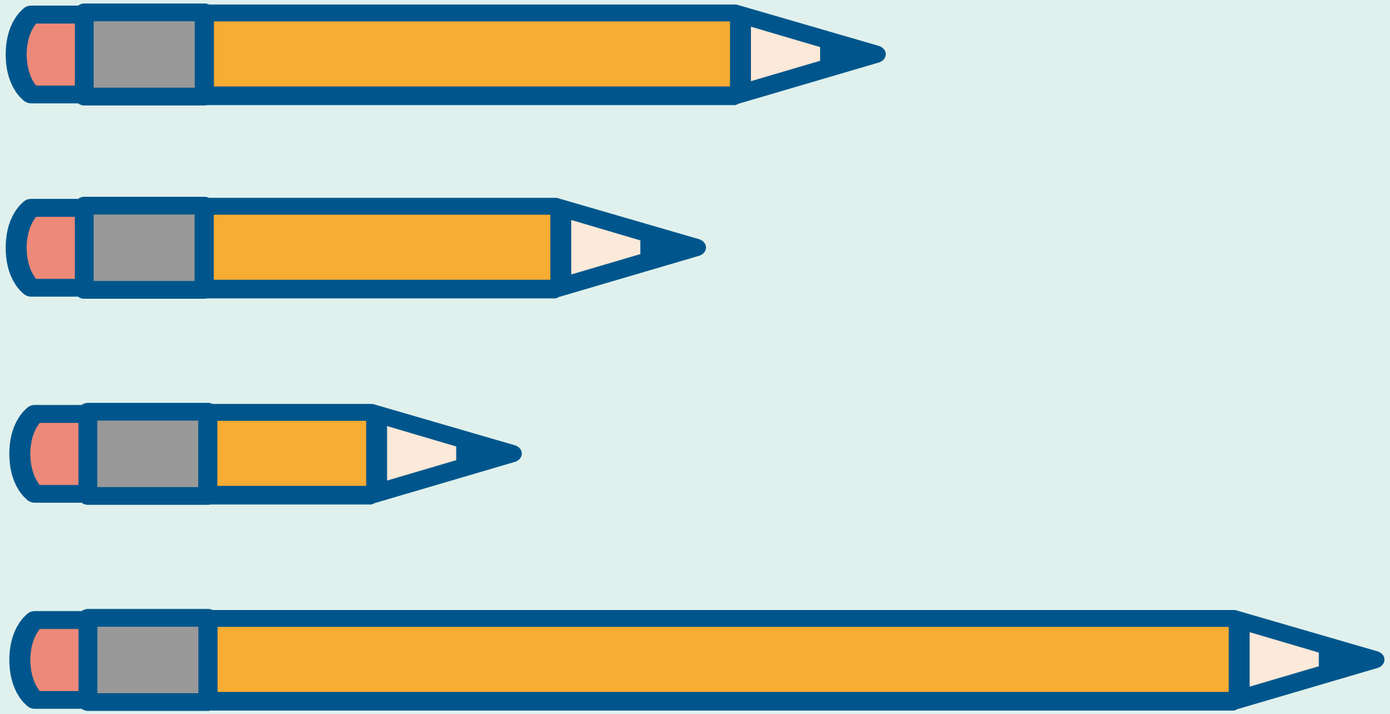

Покажи на рисунке самый длинный и самый короткий карандаш, затем все карандаши по порядку - от самого длинного до самого короткого.

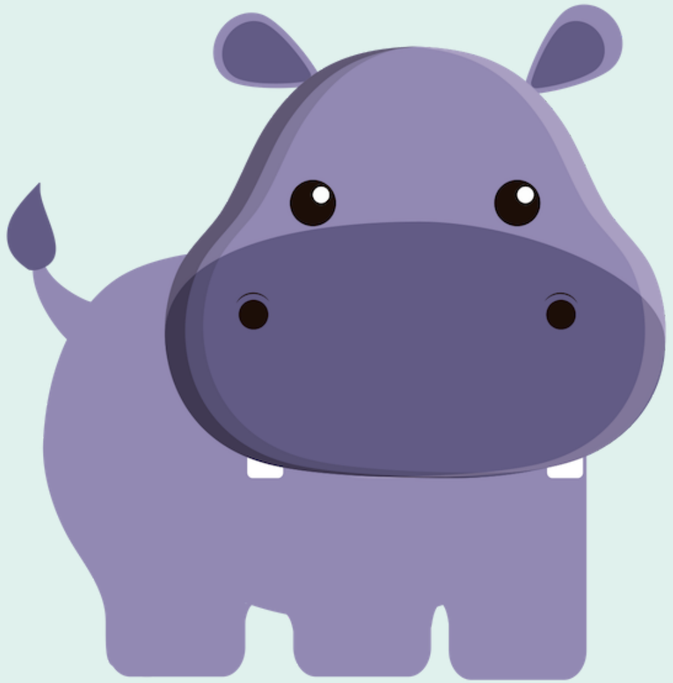

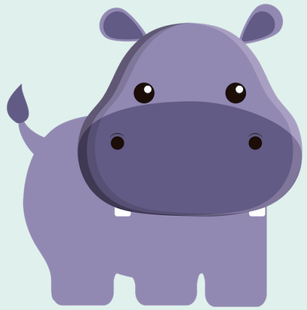

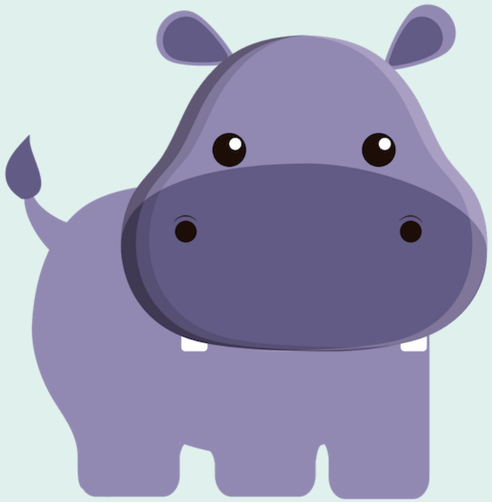

Какой бегемотик самый большой, а какой самый маленький? Покажи бегемотиков по порядку - от самого маленького до самого большого.

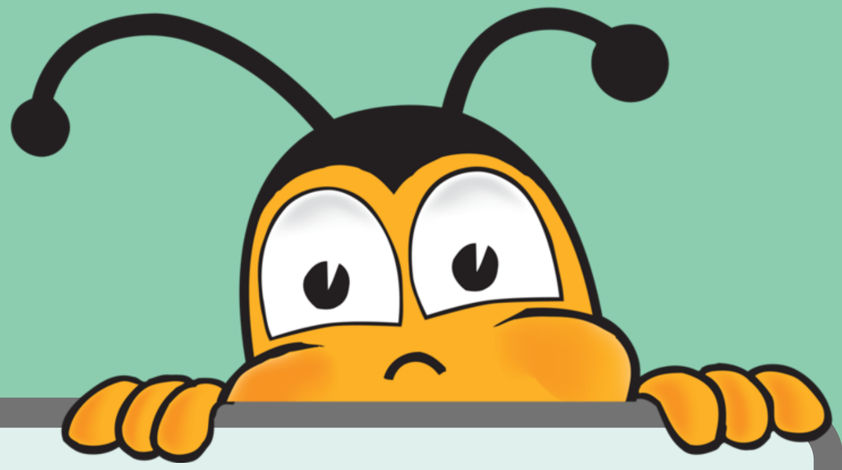

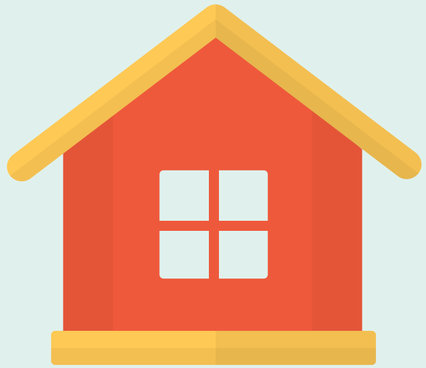

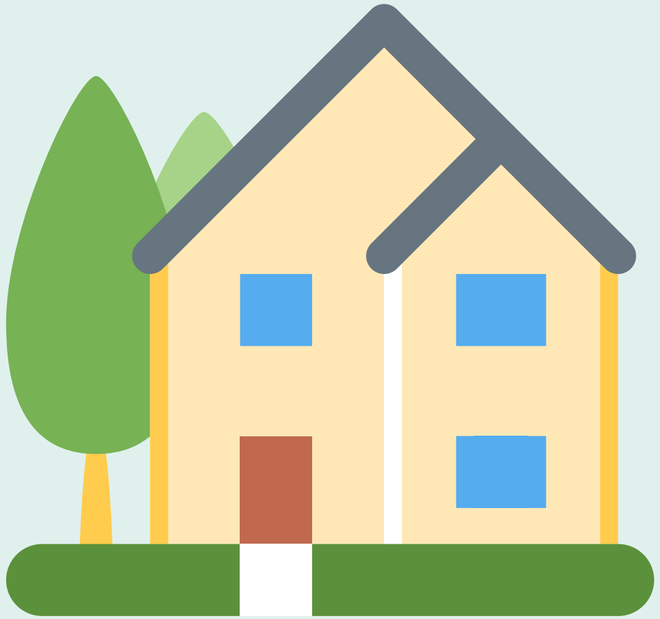

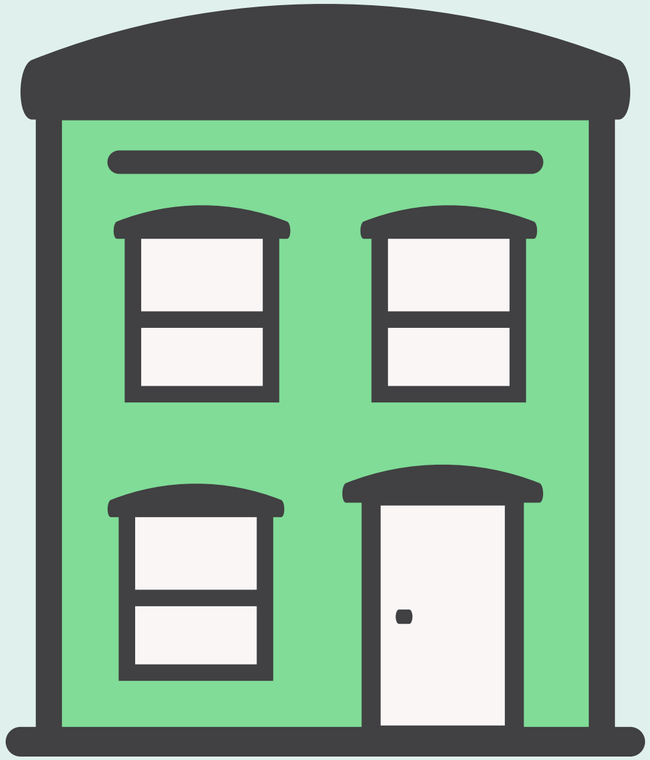

Покажи самый высокий дом и самый низкий, затем все дома по порядку - от самого низкого до самого высокого.